Kapitan Nauka

Policz obrazki i zapisz ich ilość.

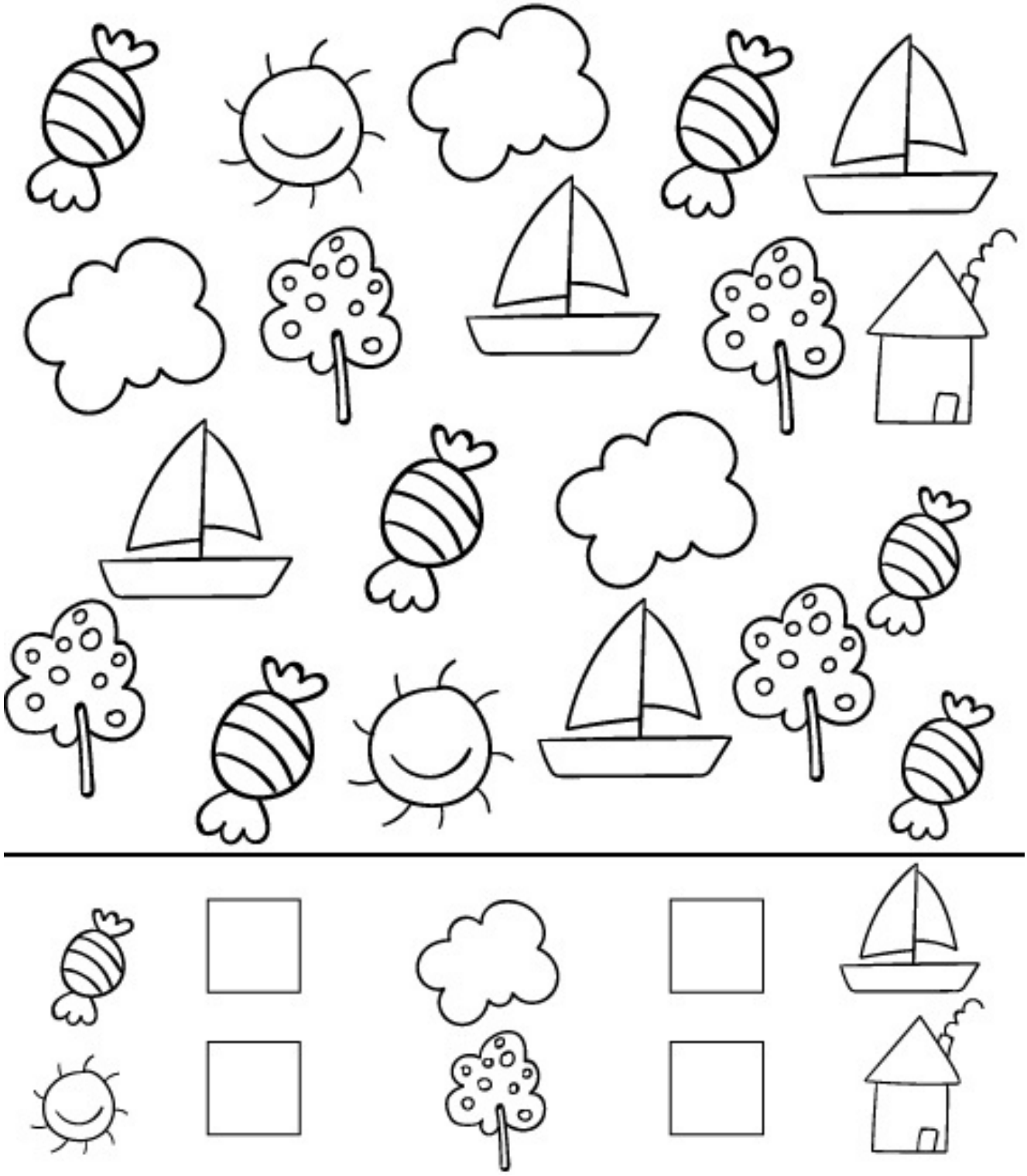

Kapitan Nauka

Policz obrazki i zapisz ich ilość.

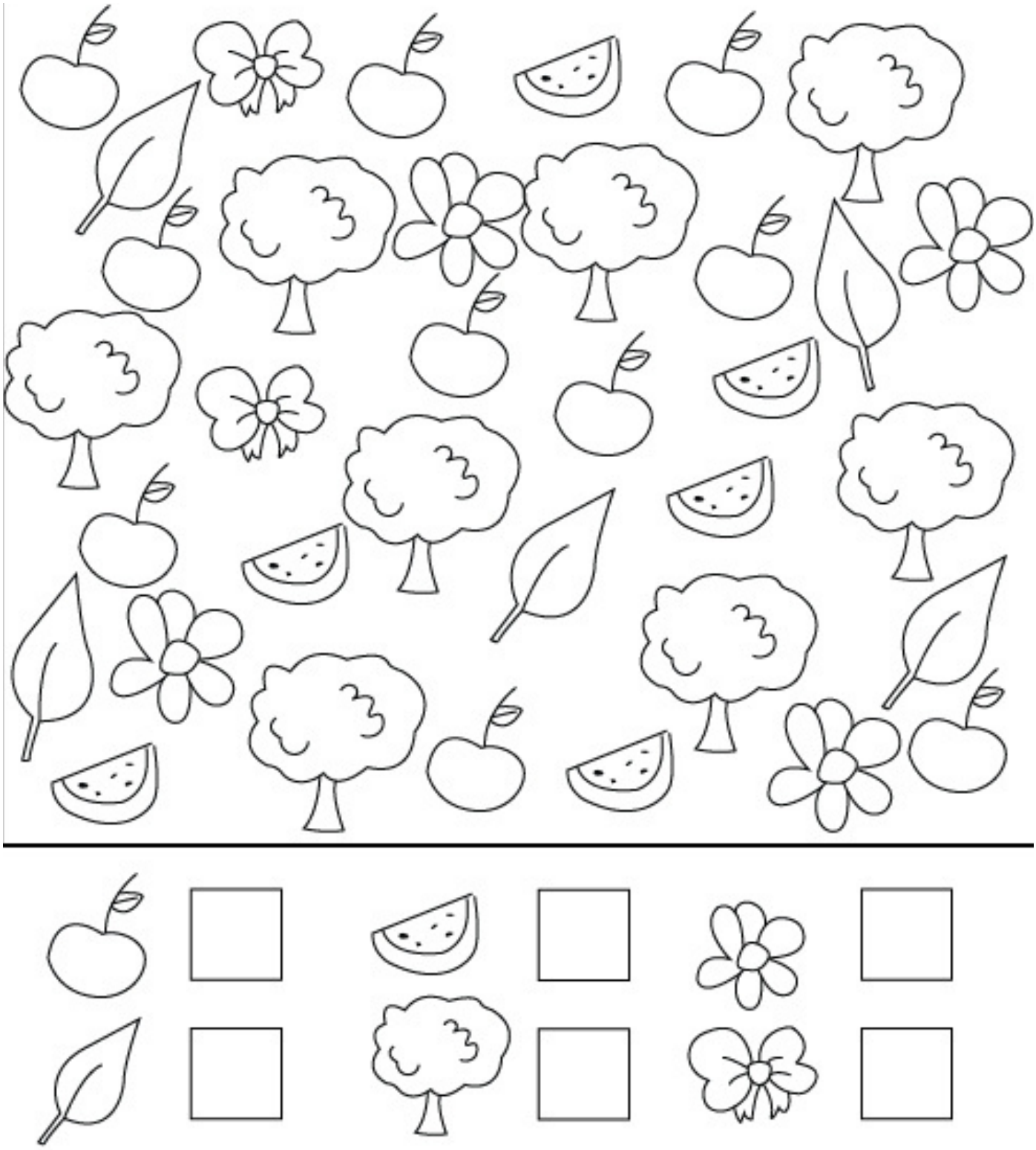

Kapitan Nauka

Popłyń statkiem, licząc od 1 do 10.

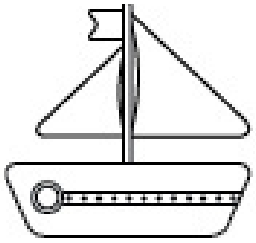

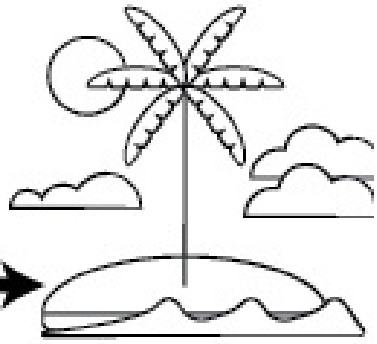

		9	1	8	5
↓	3	0	6	1	2
1	4	5	1	0	3
2	3	4	5	9	7
3	4	7	6	1	8
7	6	8	1		
0	1	9	10	→	

Kapitan Nauka

Połącz statki z odpowiednią cyfrą

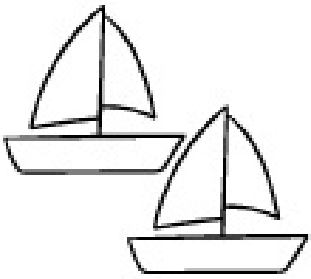

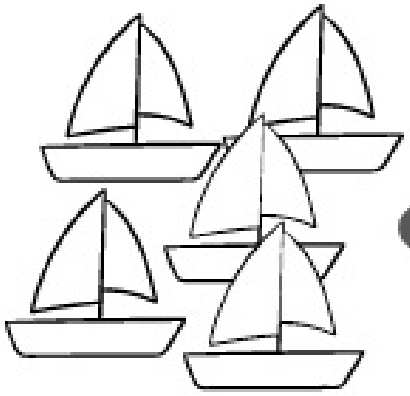

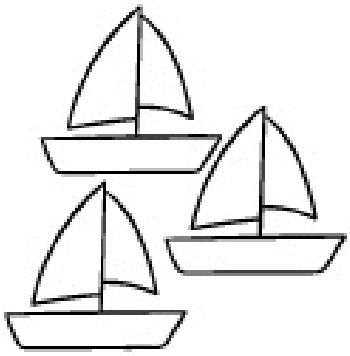

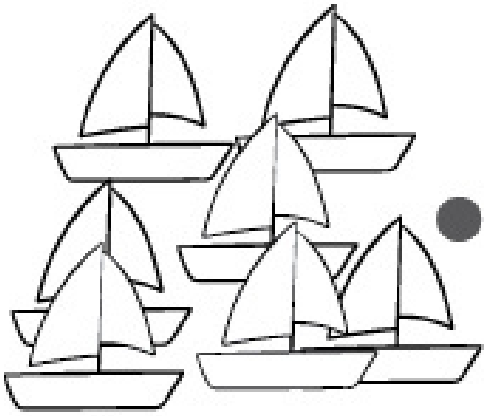

7

3

2

5

Zapisz brakujące numery.

◯ 4 5	◯ 10 11
◯ 2 3	◯ 3 4
◯ 9 10	◯ 6 7
◯ 7 8	◯ 8 9
◯ 5 6	◯ 1 2