Kapitan Nauka

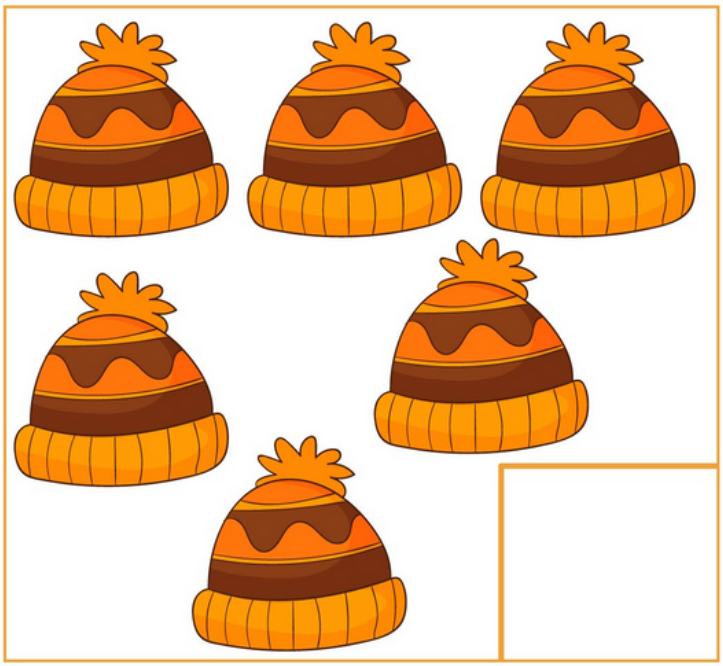

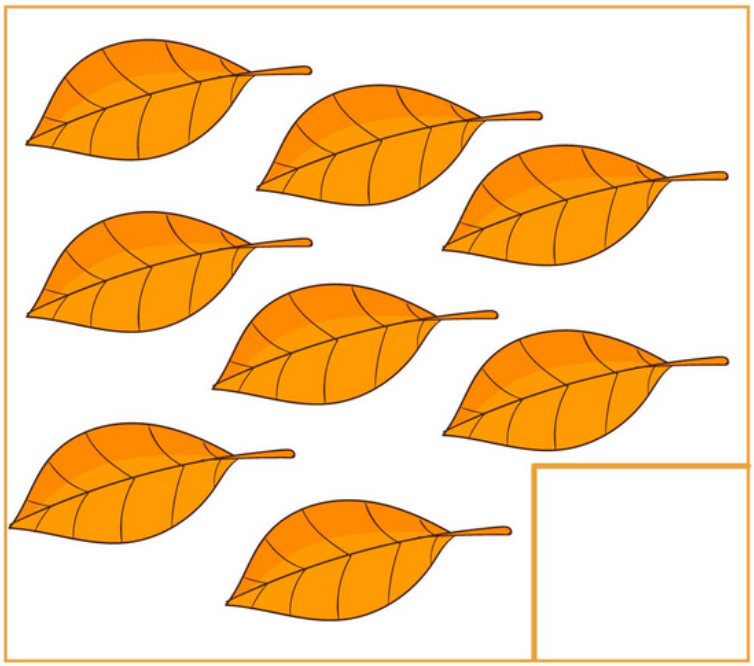

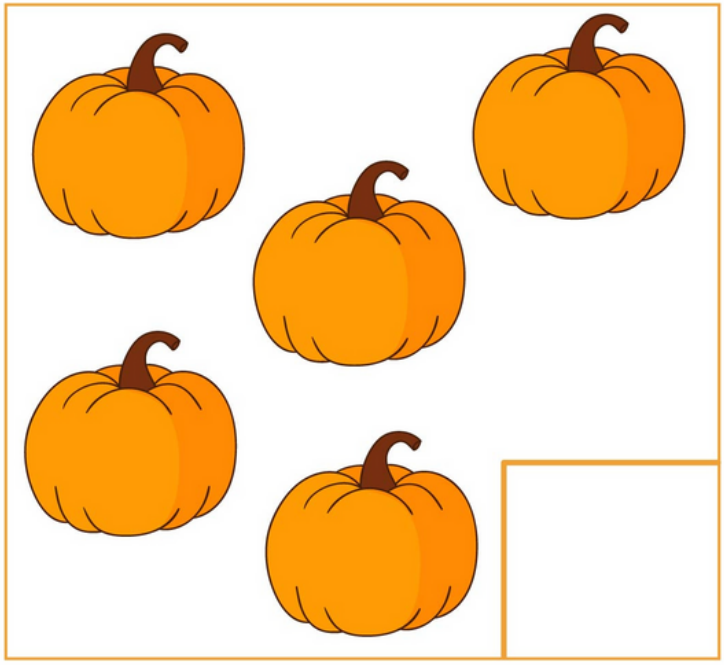

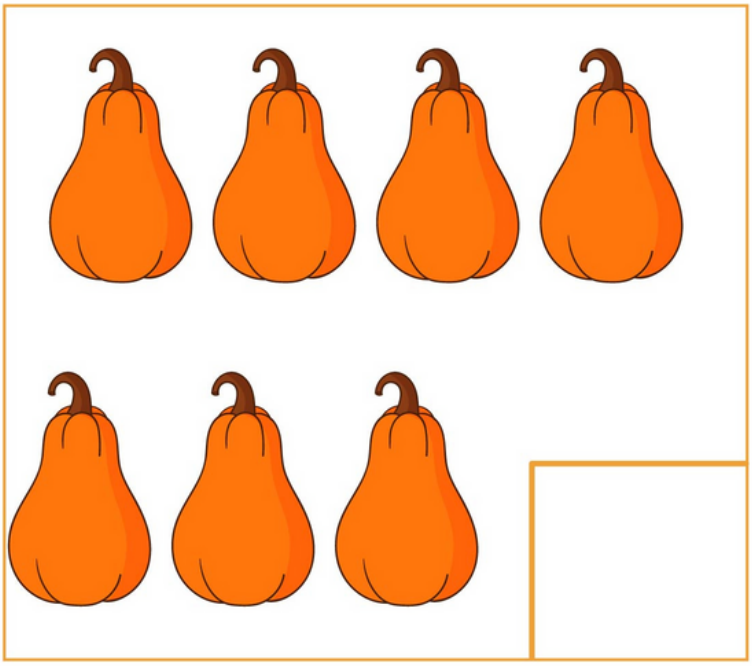

Policz przedmioty i zapisz właściwą cyfrę w okienku.

Kapitan Nauka

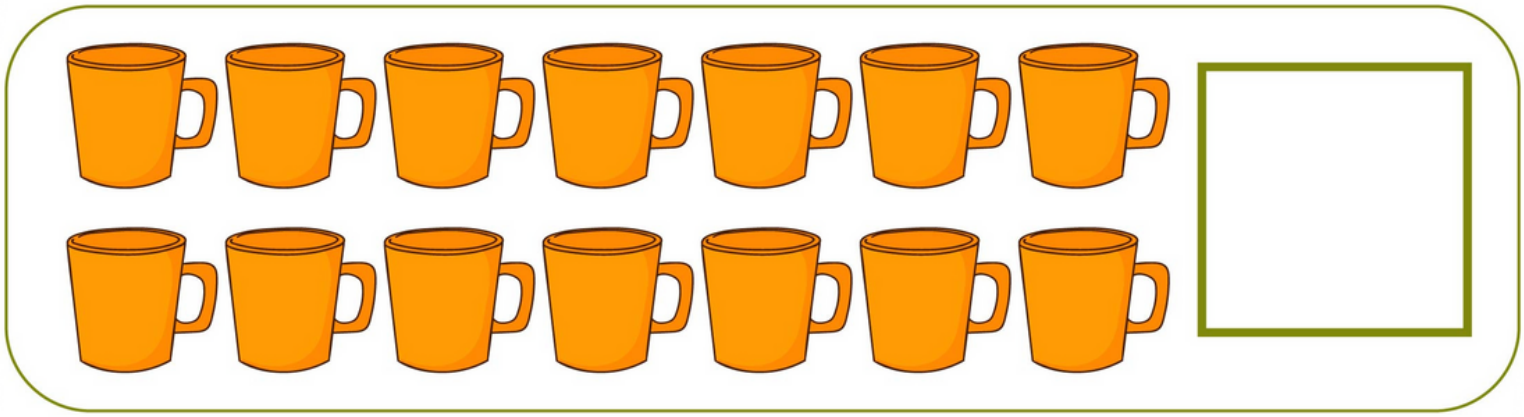

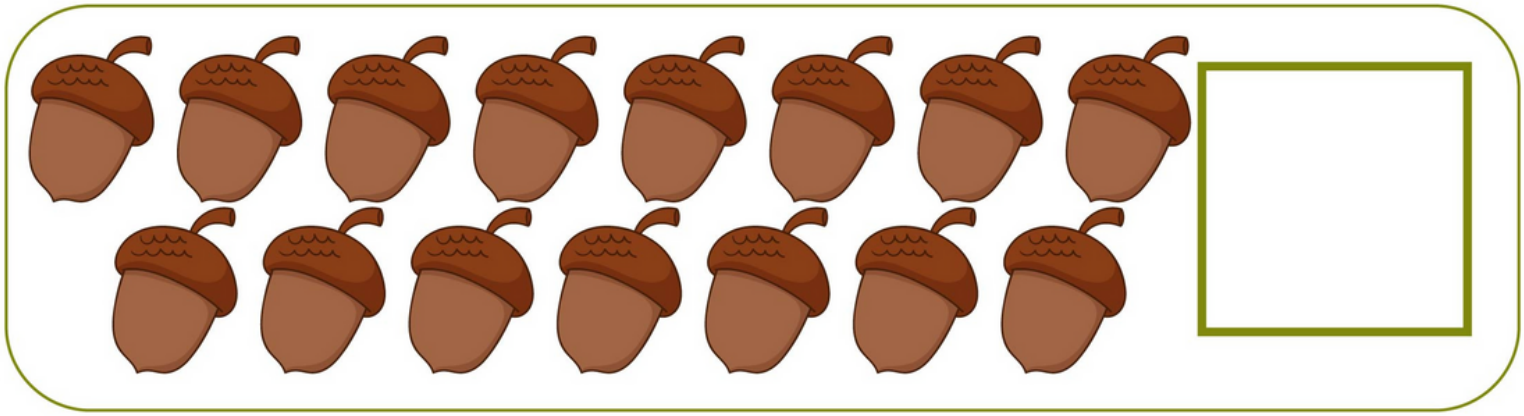

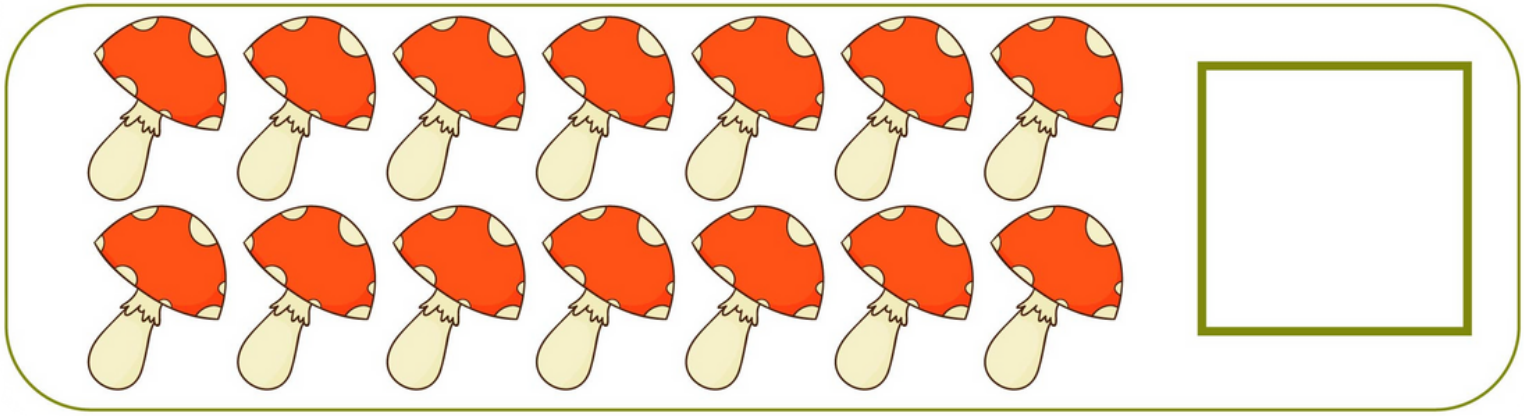

Policz przedmioty w każdym rzędzie i zapisz właściwą cyfrę w okienku.

Kapitan Nauka

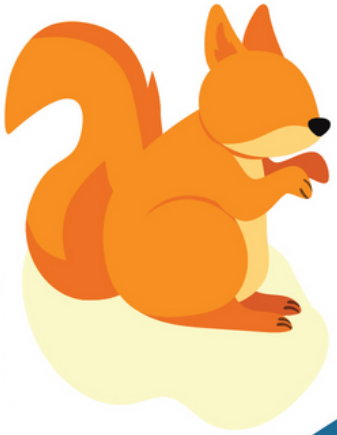

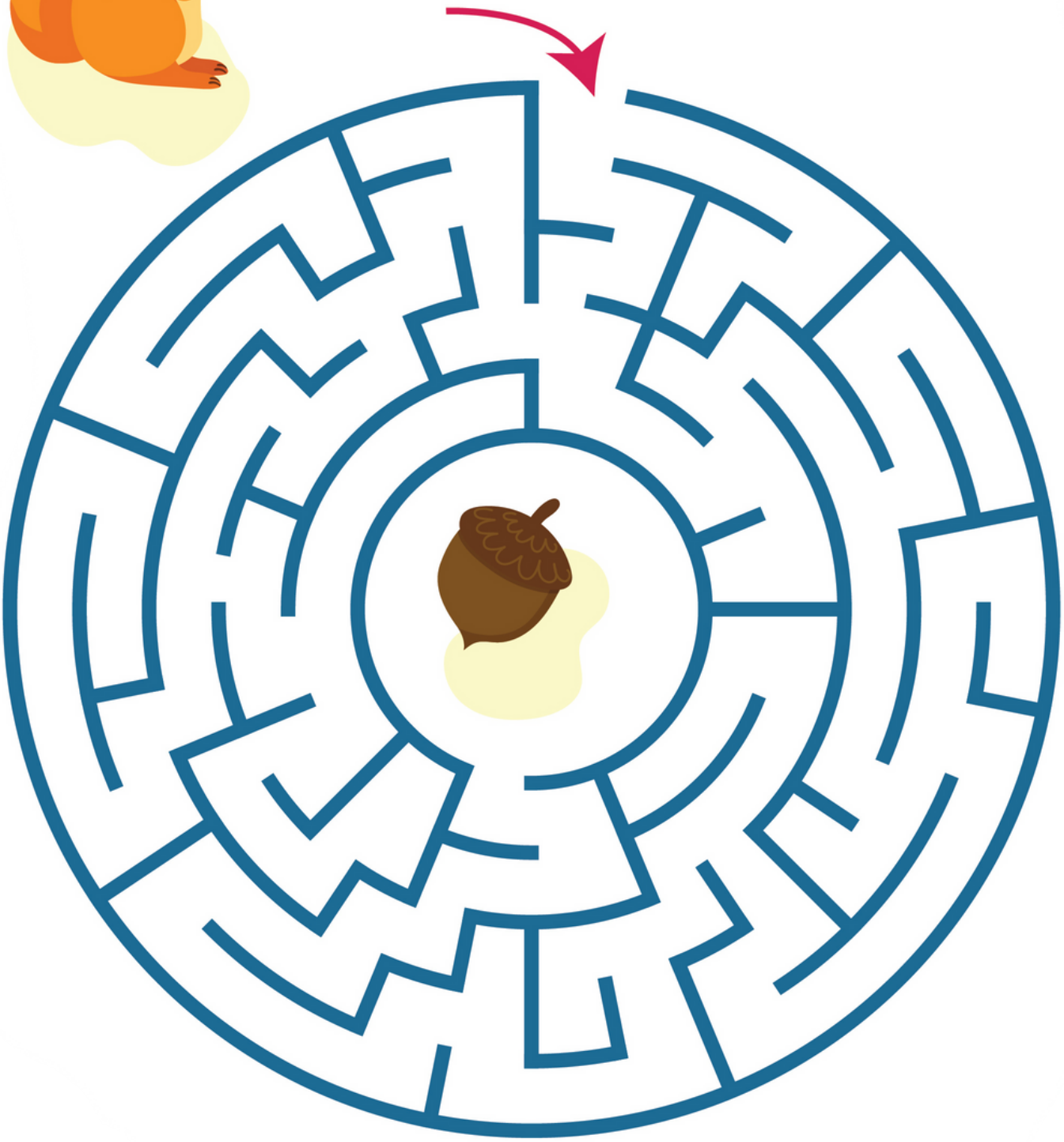

Pomóż wiewiórce pokonać labirynt!

Kapitan Nauka

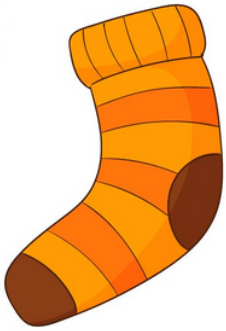

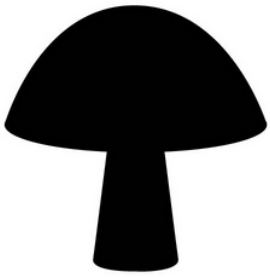

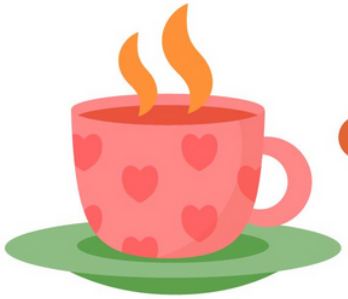

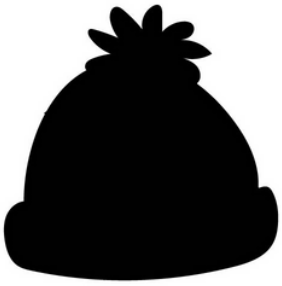

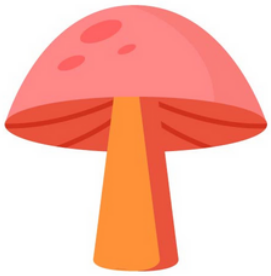

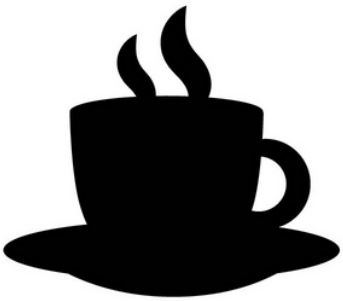

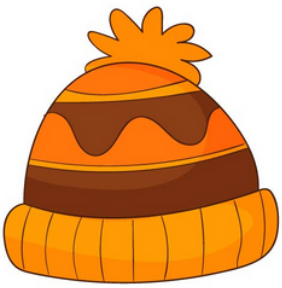

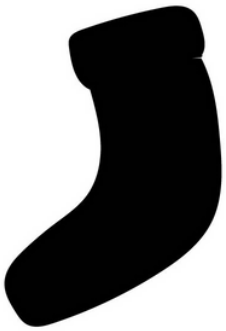

Połącz każdy przedmiot z jego cieniem.

Kapitan Nauka

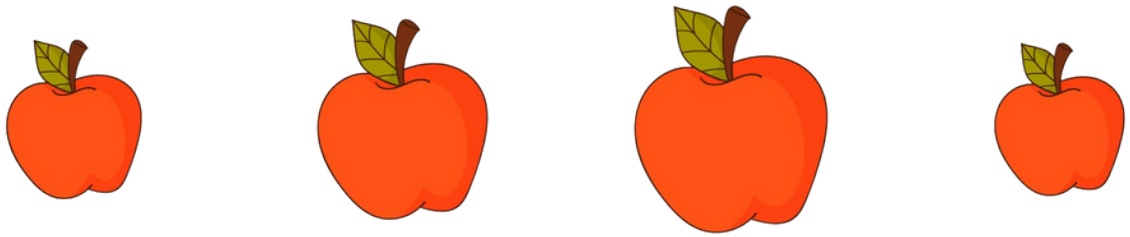

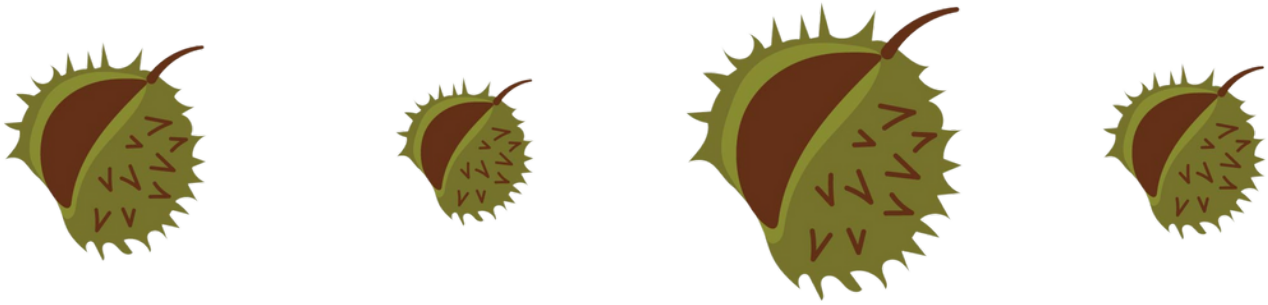

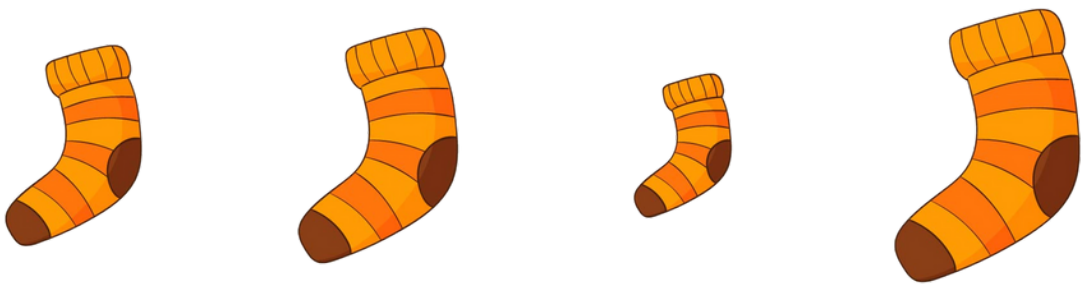

Zaznacz największy przedmiot w każdym rzędzie.

Kapitan Nauka

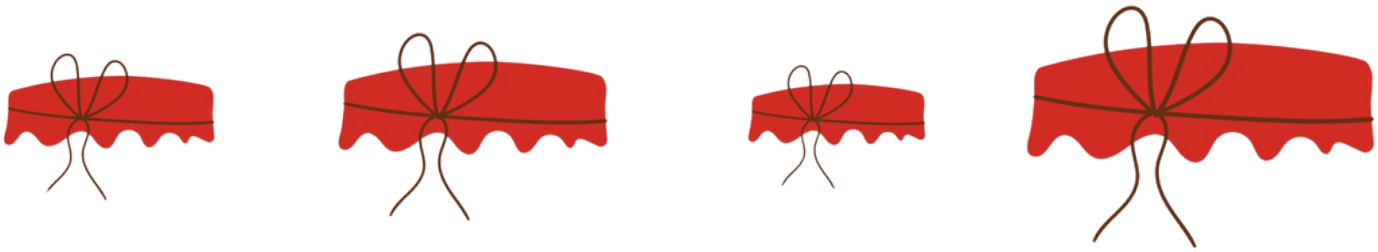

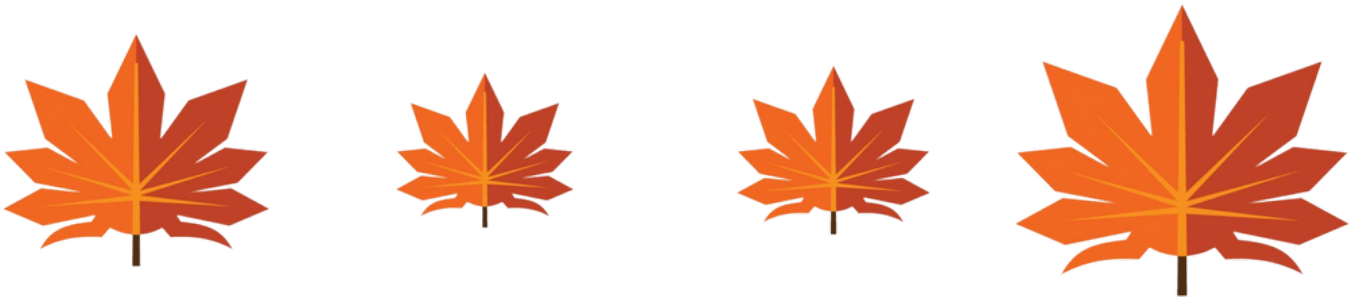

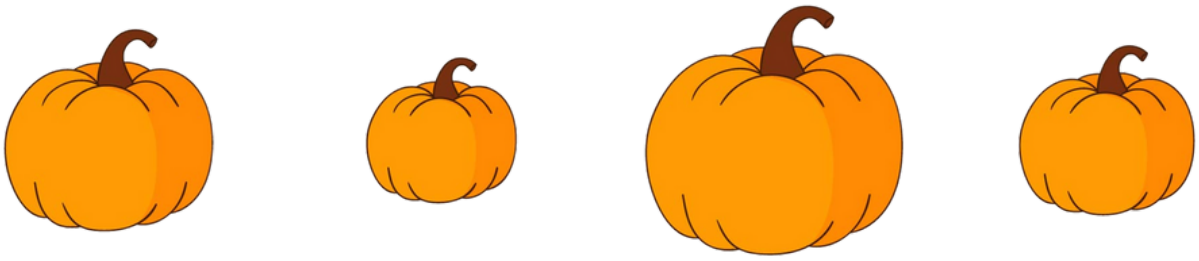

Zaznacz największy przedmiot w każdym rzędzie.

Kapitan Nauka

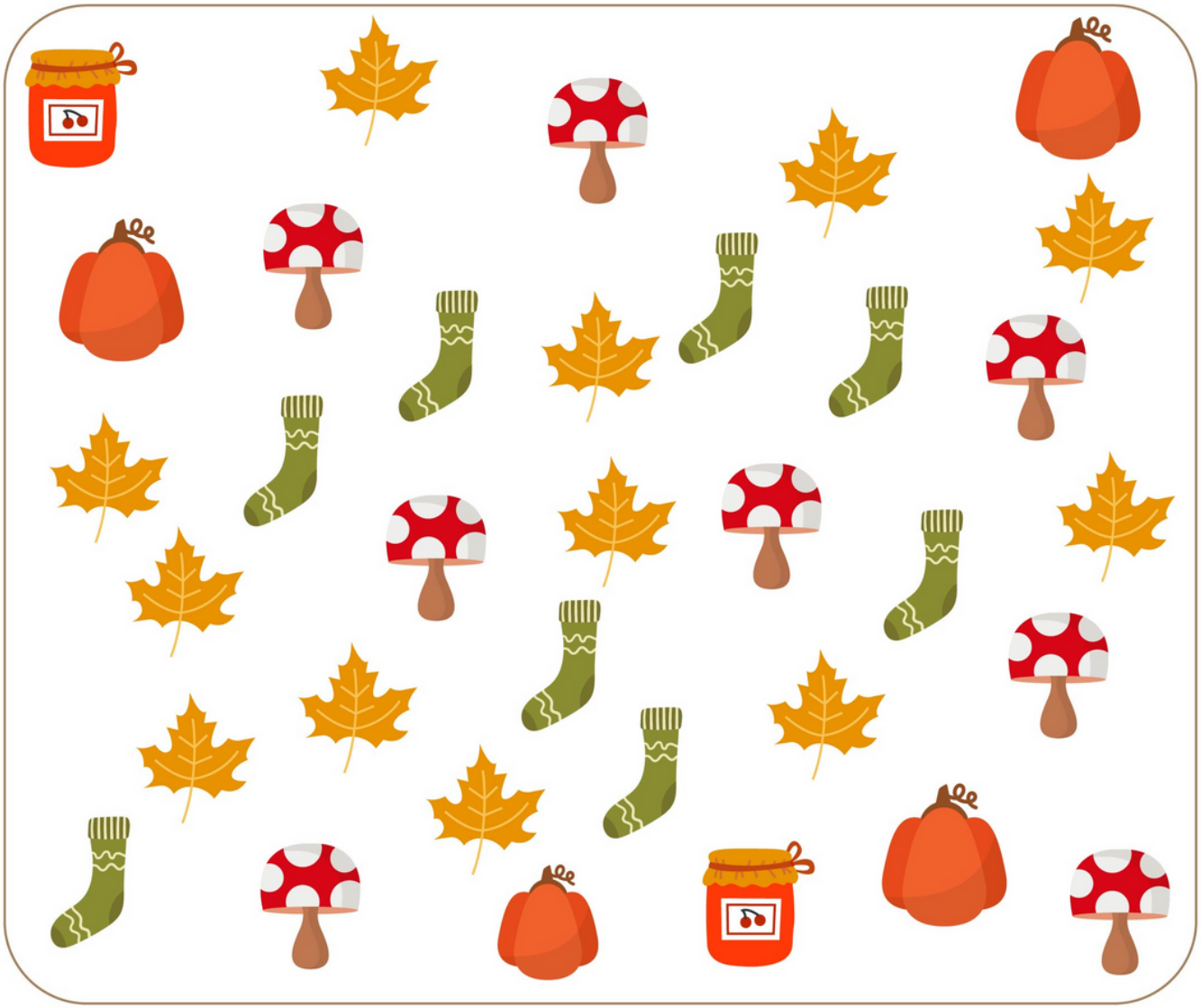

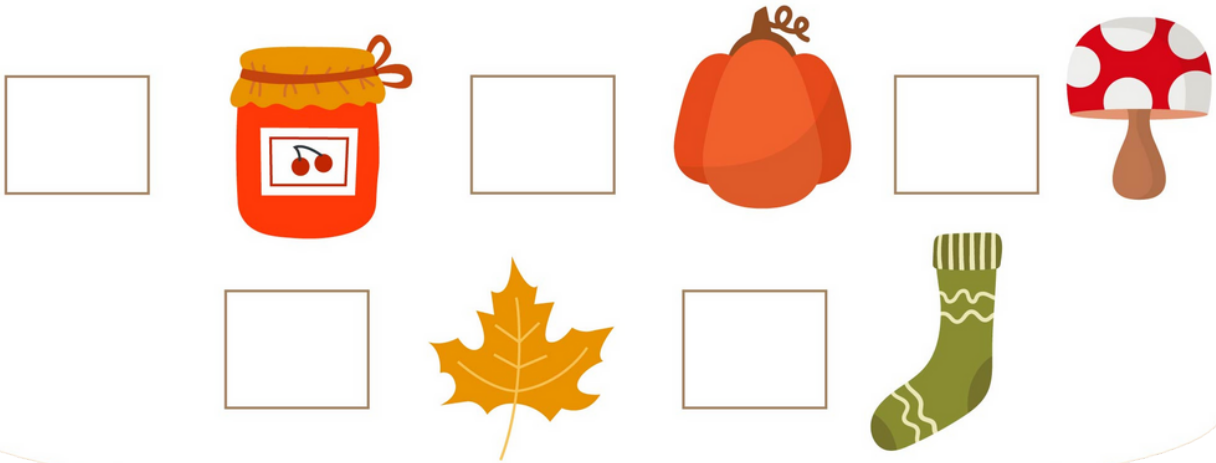

Policz obrazki i wpisz ich liczbę w kwadraty na dole.

Kapitan Nauka

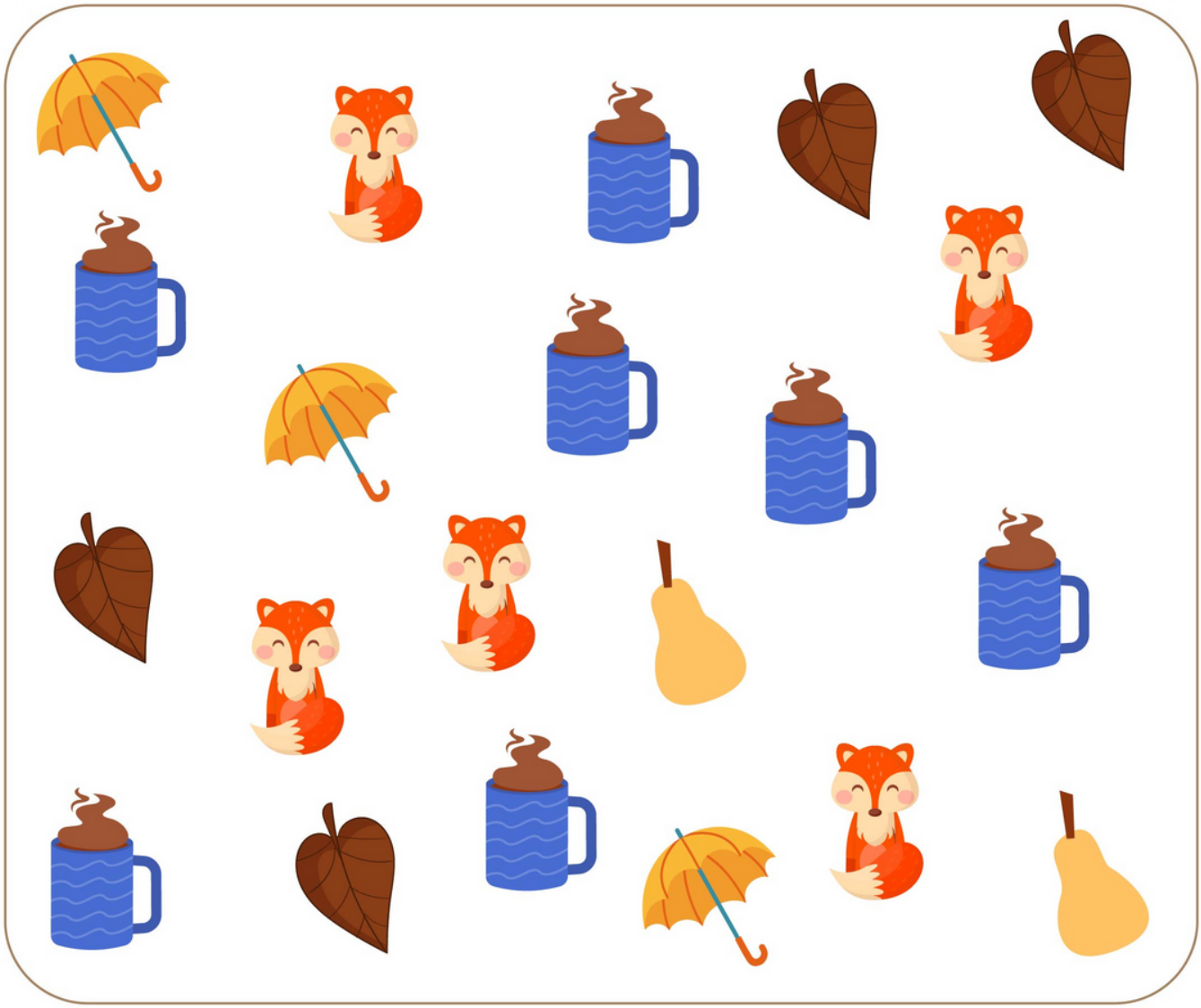

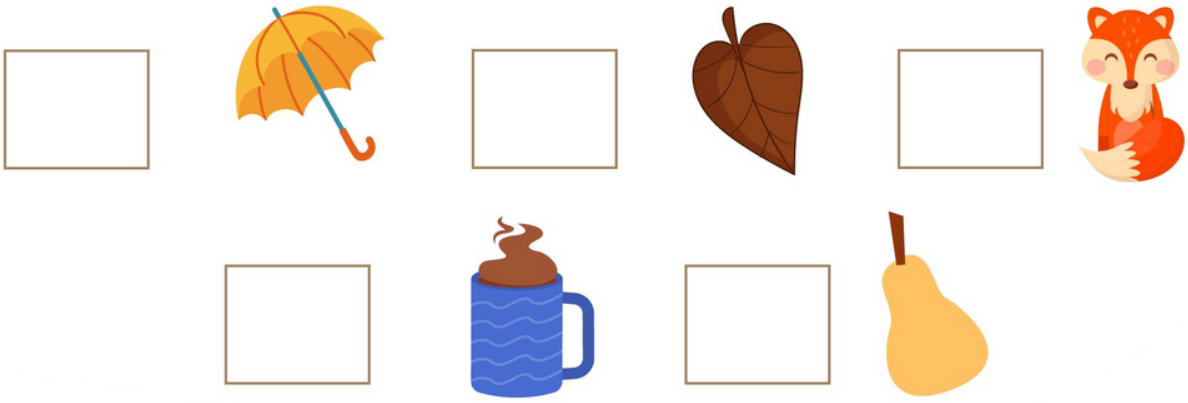

Policz obrazki i wpisz ich liczbę w kwadraty na dole.